El rellotge de busques

Les busques del rellotge

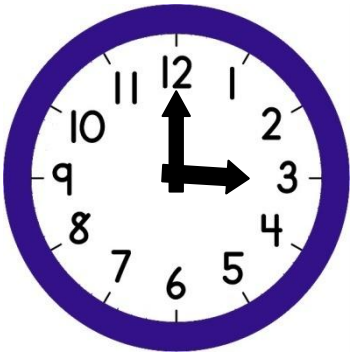

El rellotge té dues busques: una de **curta** i una de **llarga**.

- La busca **curta** marca les **hores**.
- La busca **llarga** marca els **minuts**.

Llegim els minuts

60 minuts
En punt

tres quarts i deu

i cinc

tres quarts i cinc

i deu

tres quarts
45 minuts

un quart
15 minuts

dos quarts i deu

un quart i cinc

dos quarts i cinc

un quart i deu

dos quarts
30 minuts

Llegim les hores

Per llegar l'hora hem de mirar les dues busques:

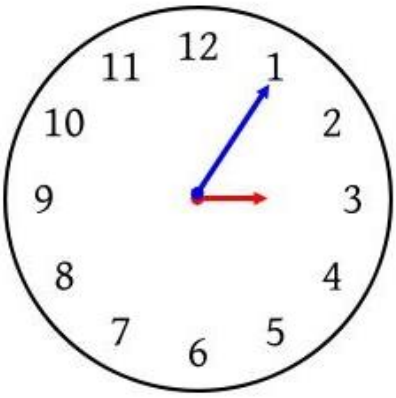

- Si la **busca llarga** (els minuts) **no ha arribat al** 3 (un quart) **diem primer l'hora que marca** la busca curta (l'hora) i **després els minuts** que han passat.

Són les 3 i cinc

hores minuts

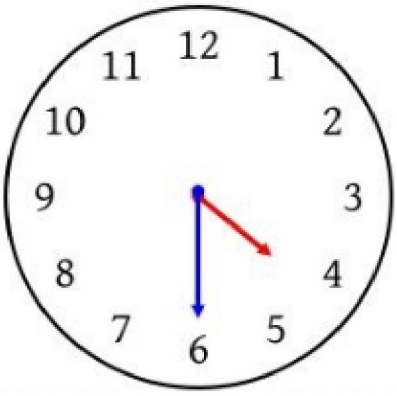

- Si la **busca llarga** (minuts) ja **ha arribat o ha passat del** 3 (un quart), diem **primer els quarts i minuts de quart que han passat i després l'hora següent** que marca la busca

Són dos quarts de cinc

minuts hores

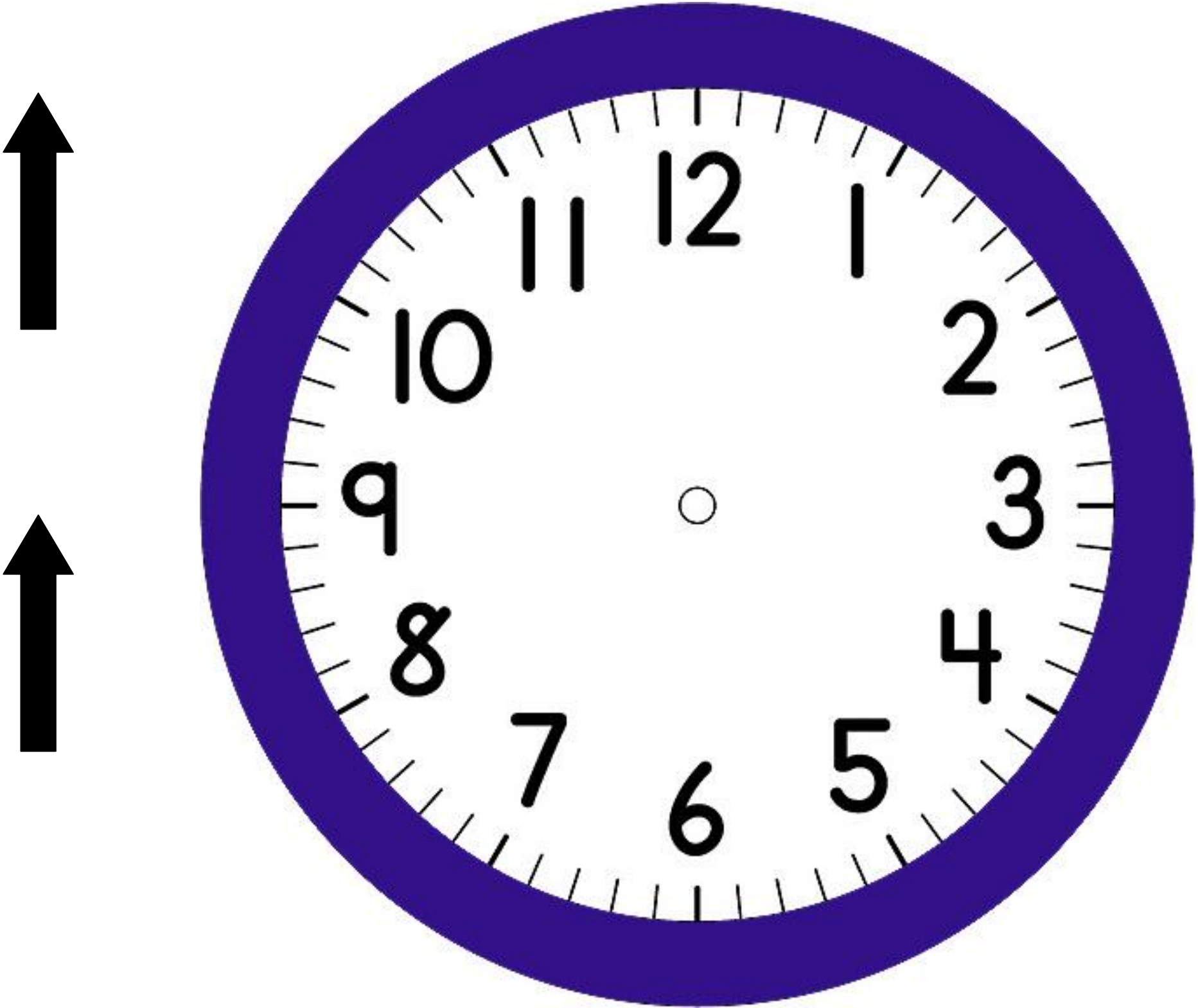
12
1
2
3
4
5
6
7
8
9
10
11

Quina hora és?

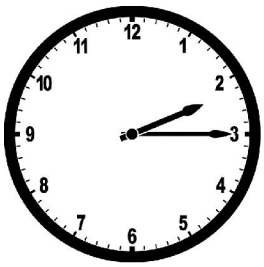

Són un quart de tres

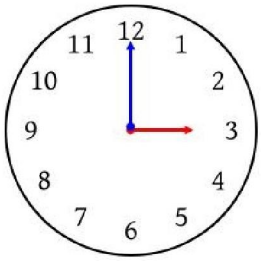

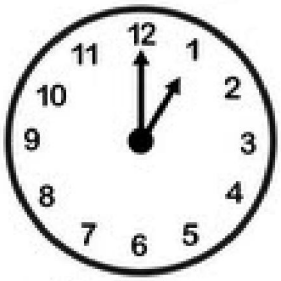

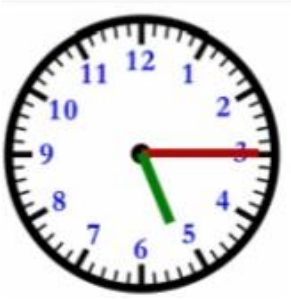

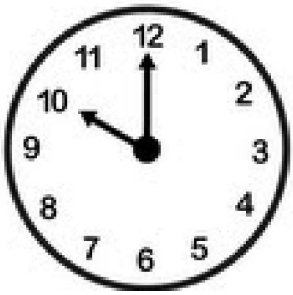

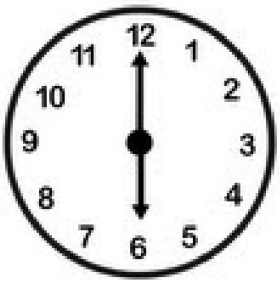

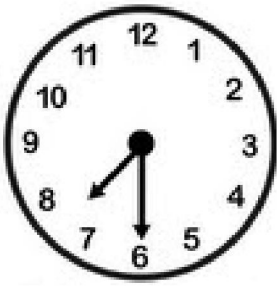

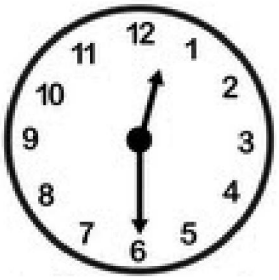

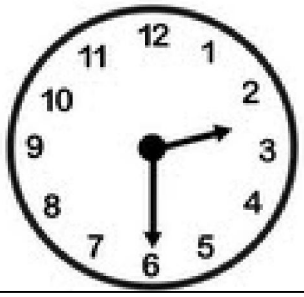

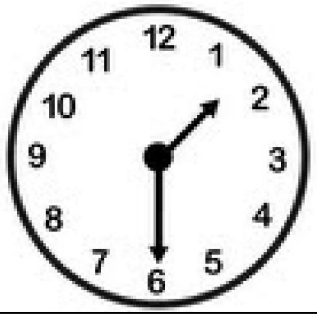

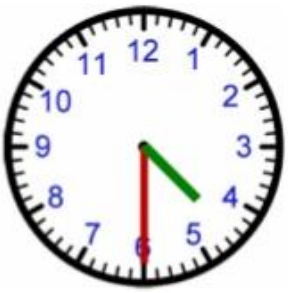

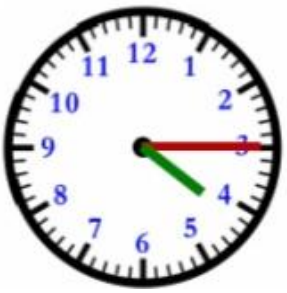

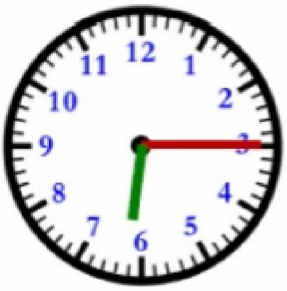

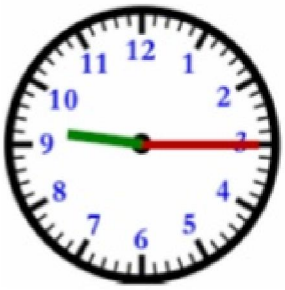

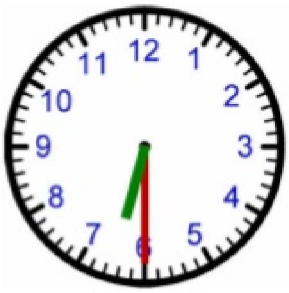

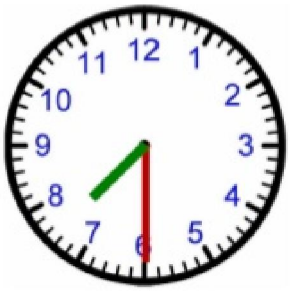

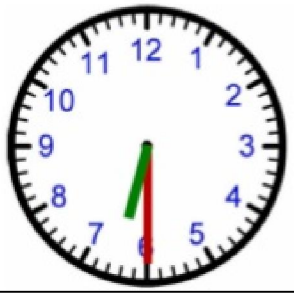

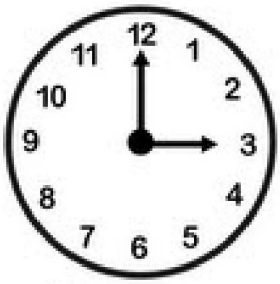

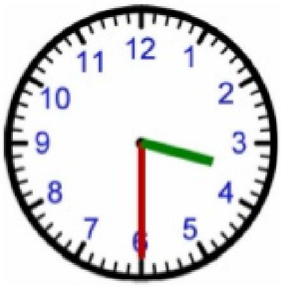

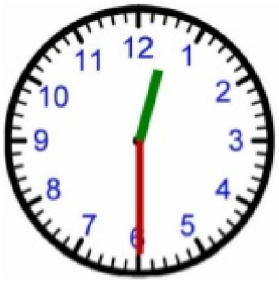

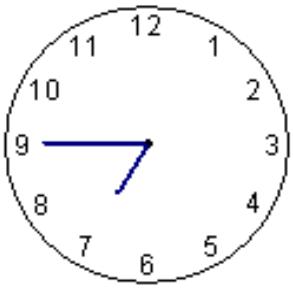

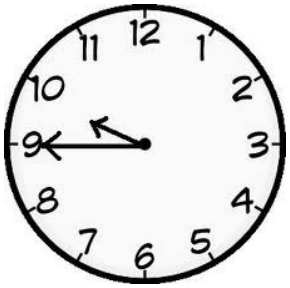

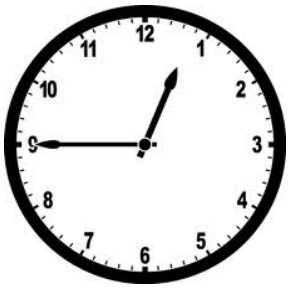

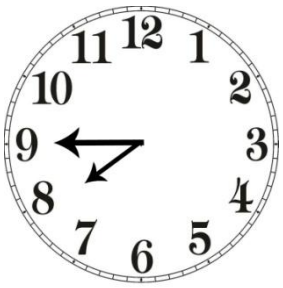

Posa les busqus a l'hora que sigui

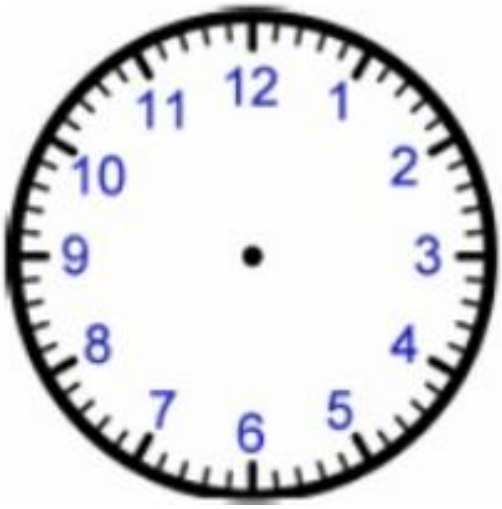

Són les 5 en punt

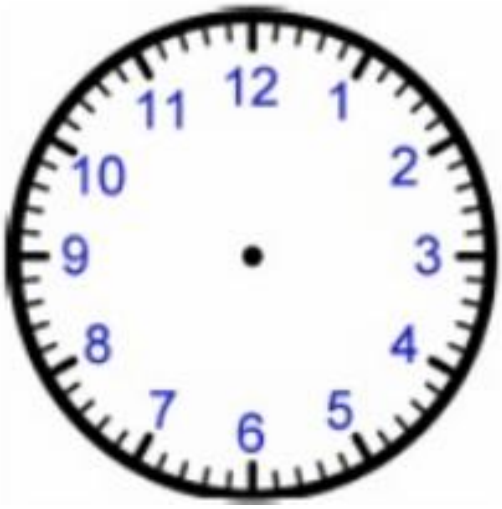

Són tres quarts de 6

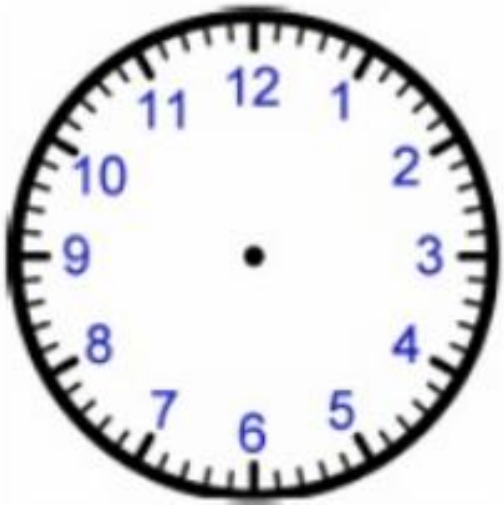

Són un quart de 4

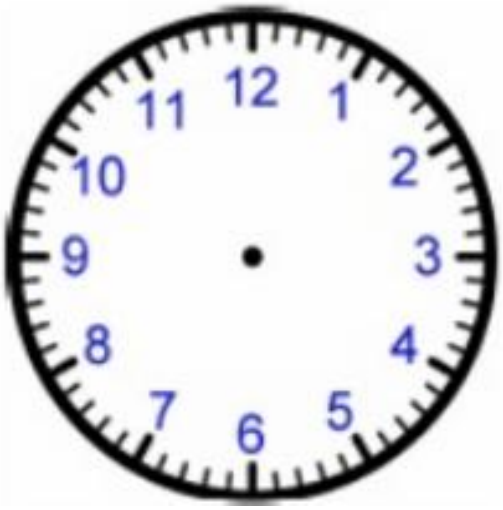

Són dos quart de 3

Uneix cada rellotge amb la hora que marca:

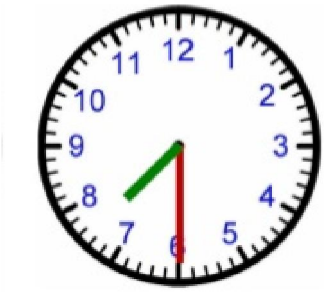

Són les tres en punt

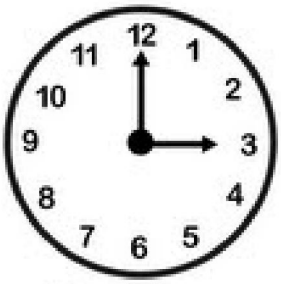

Són un quart de deu

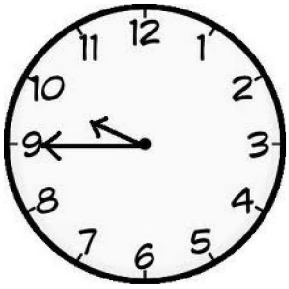

Són dos quarts de vuit

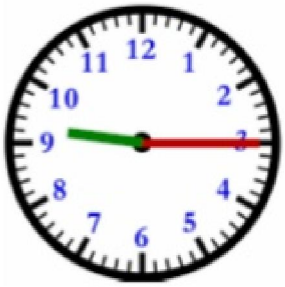

Són tres quarts de onze